ULIS Niveau CE2 / Ecole à la maison / Jeudi 23 avril 2020 / Correction

NUMÉRATION : DÉNOMBRER DES COLLECTIONS

Écrire en chiffres le nombre de petits cubes en tout.

1)

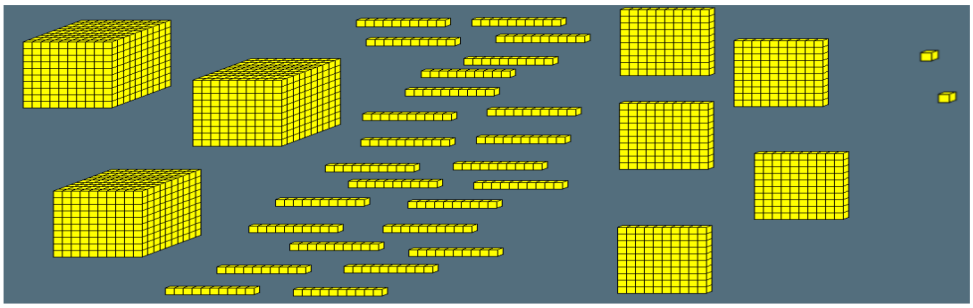

1. **3752**

2)

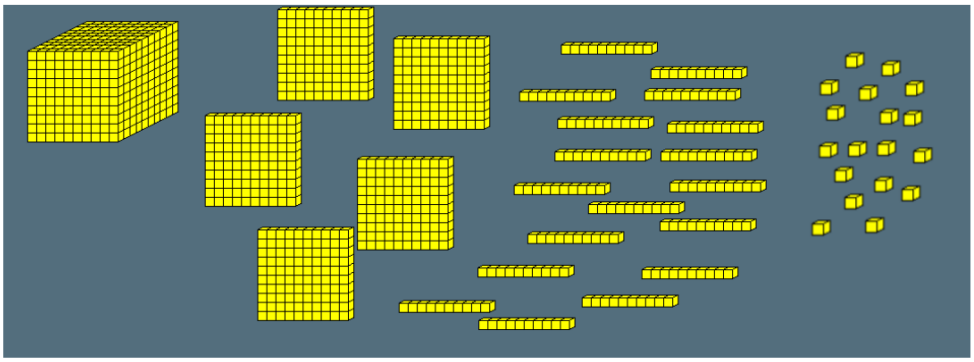

2. **1698**

3)

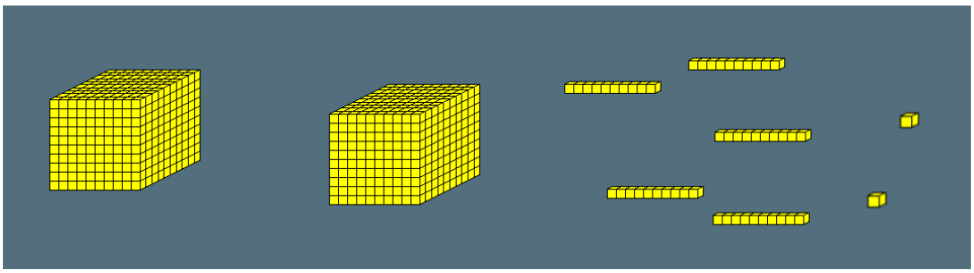

4)

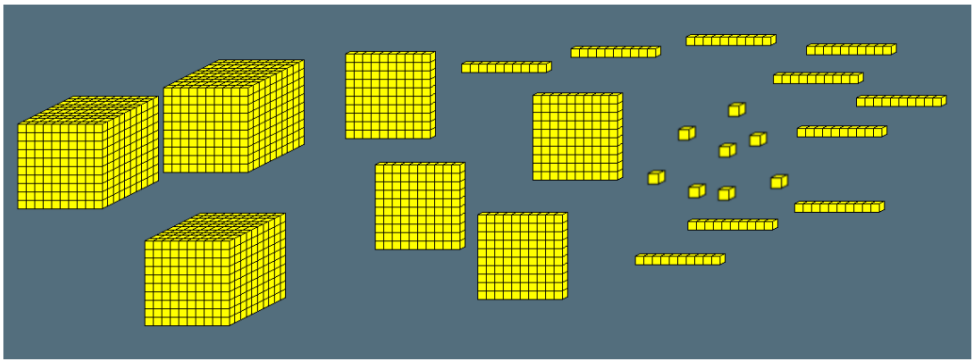

3. **2052**

4. **3508**

Problème :

Dans un panier, il y a 43 bananes et le double de pommes. Combien y a-t-il de fruits dans ce panier ?

Le double de 43, c'est 43 + 43 = 86. Il y a donc 86 pommes. 43 + 86 = 129
Il y a donc 129 fruits dans le panier.